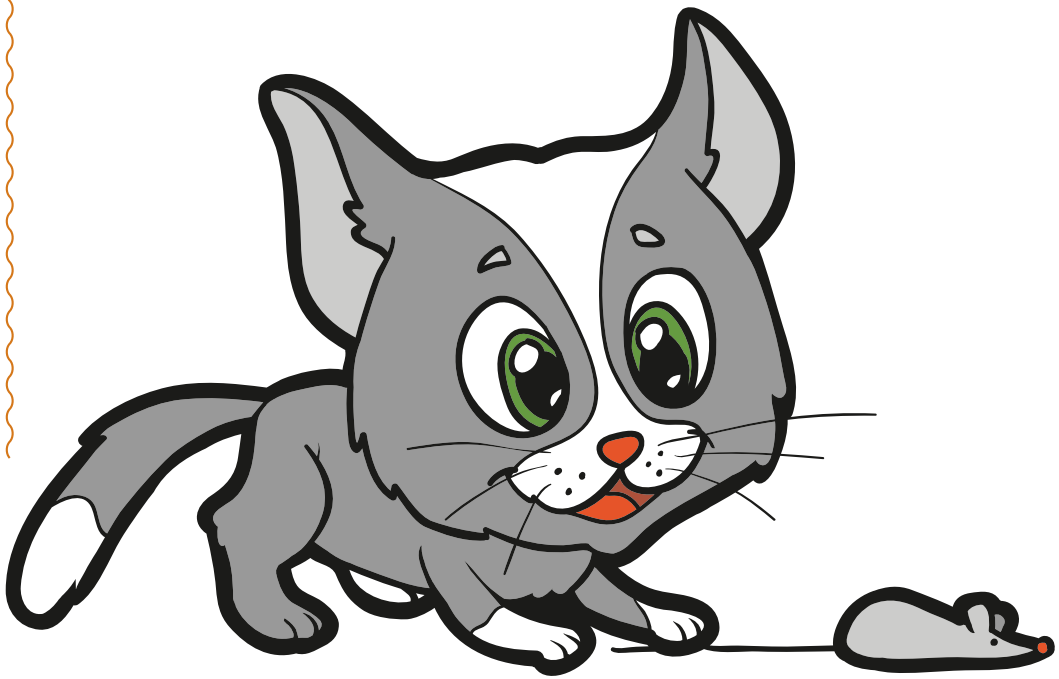

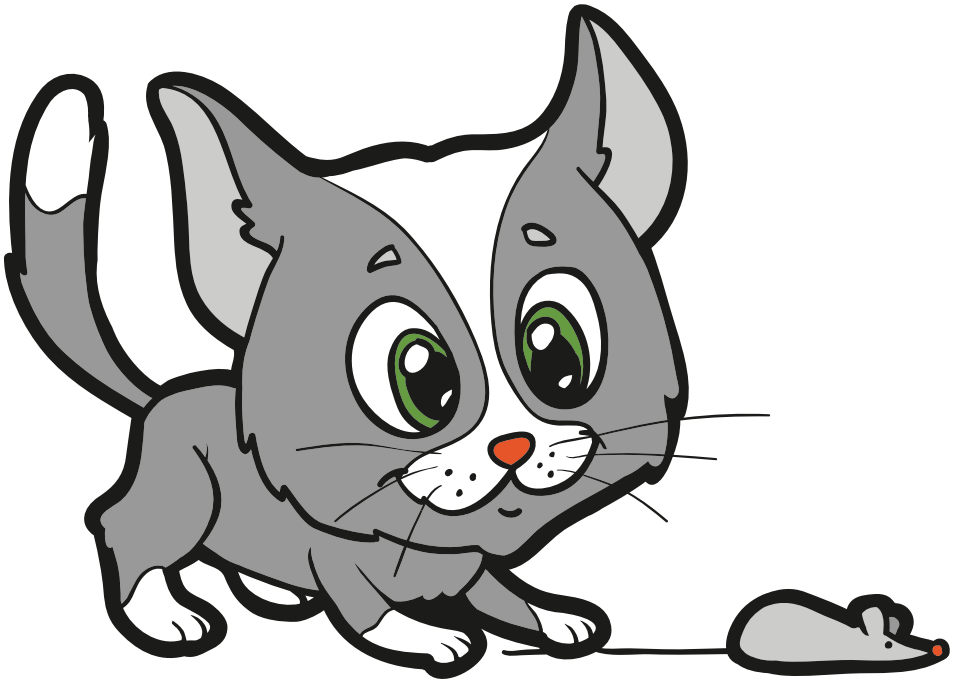

İki resim arasındaki **3** farkı bulunuz!

BEKAM
BECERİ KAZANIM MERKEZİ
www.becerikazanimmerkezi.com

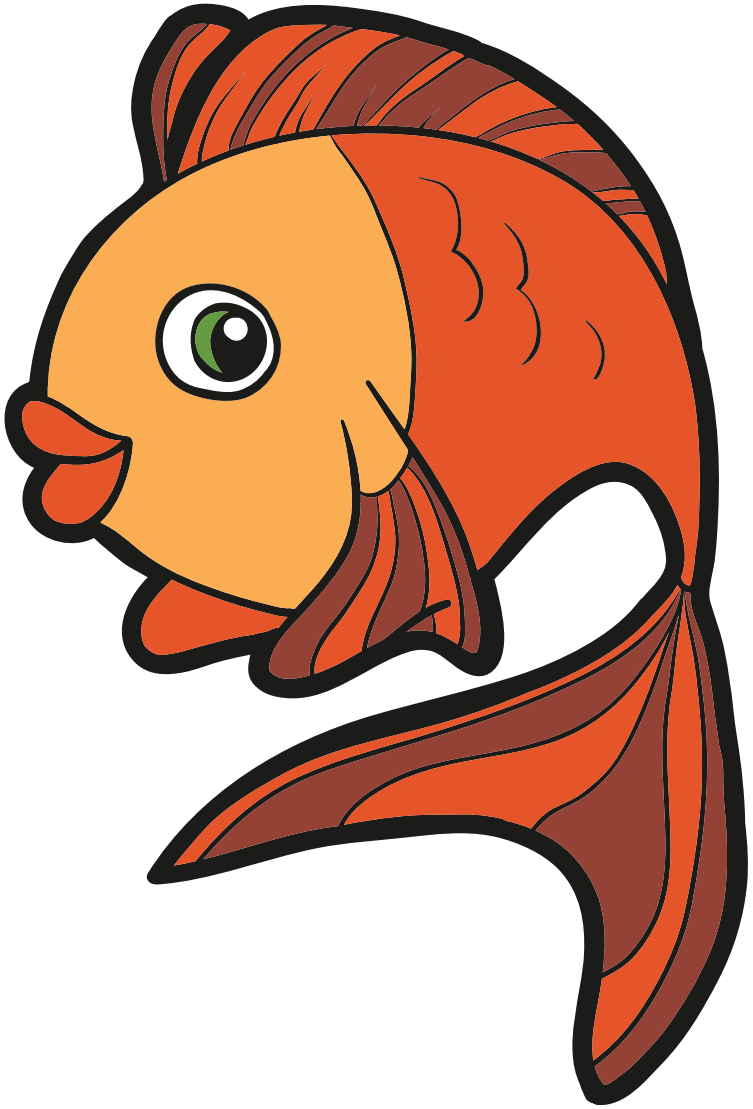

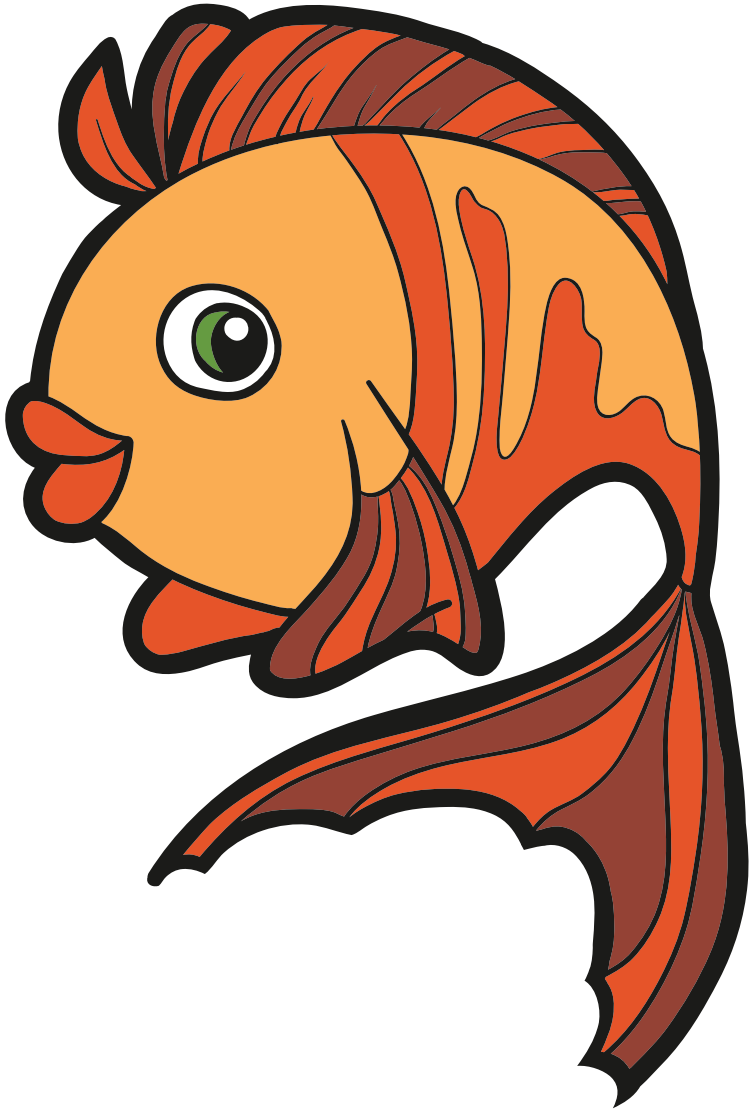

İki resim arasındaki **3** farkı bulunuz!

BEKAM
BECERİ KAZANIM MERKEZİ
www.becerikazanimmerkezi.com

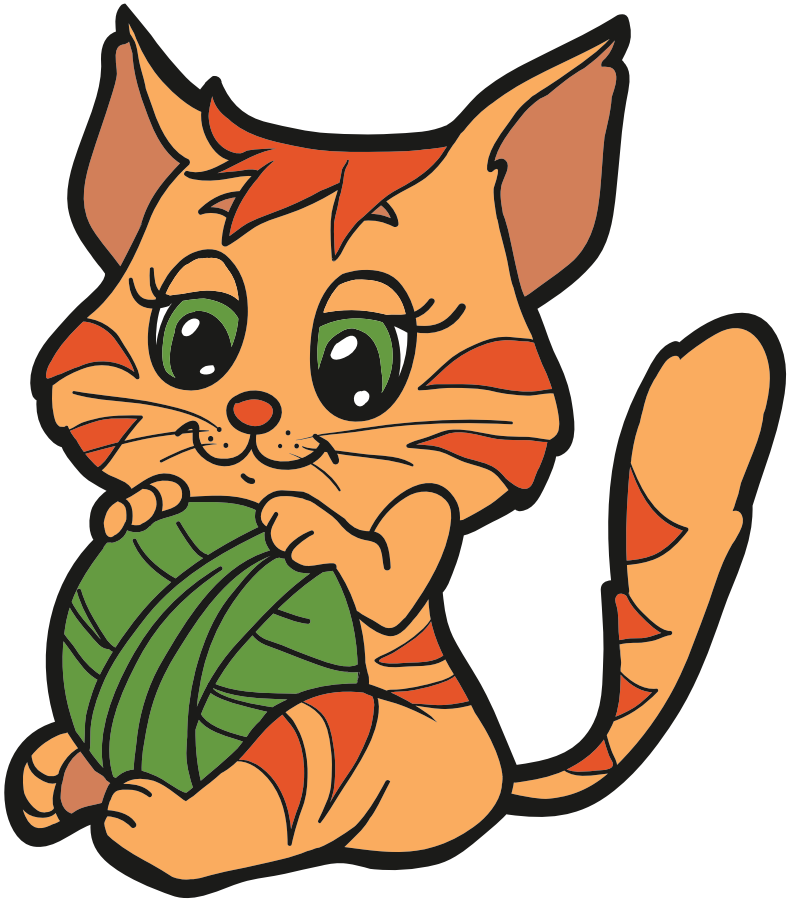

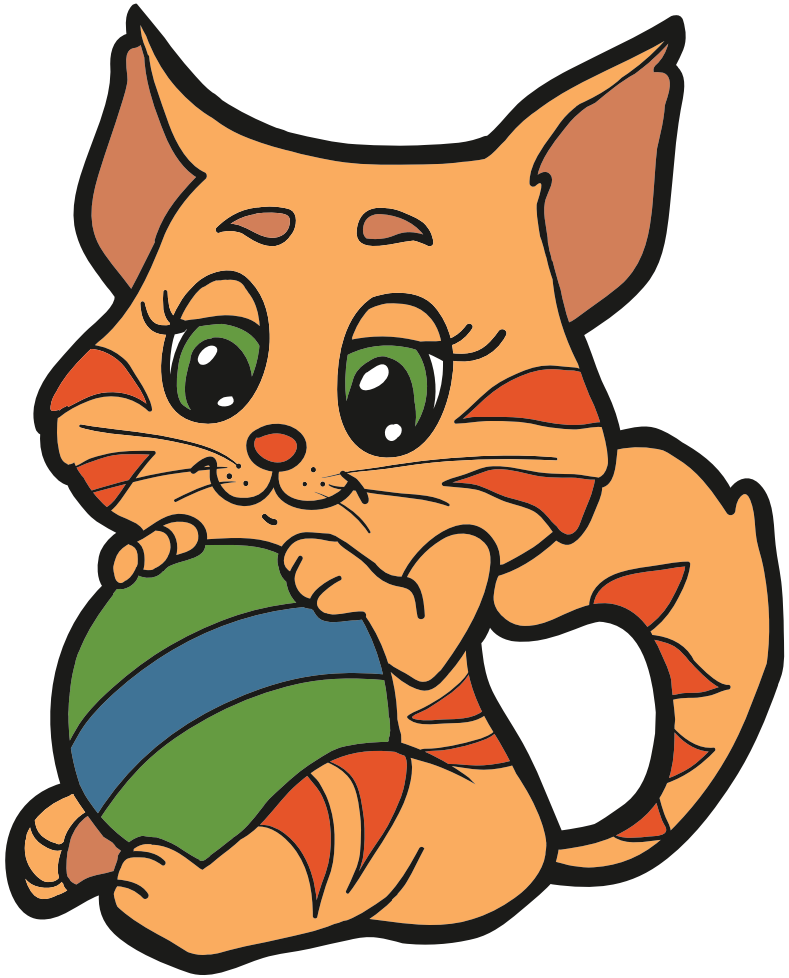

İki resim arasındaki **3** farkı bulunuz!

BEKAM
BECERİ KAZANIM MERKEZİ
www.becerikazanimmerkezi.com

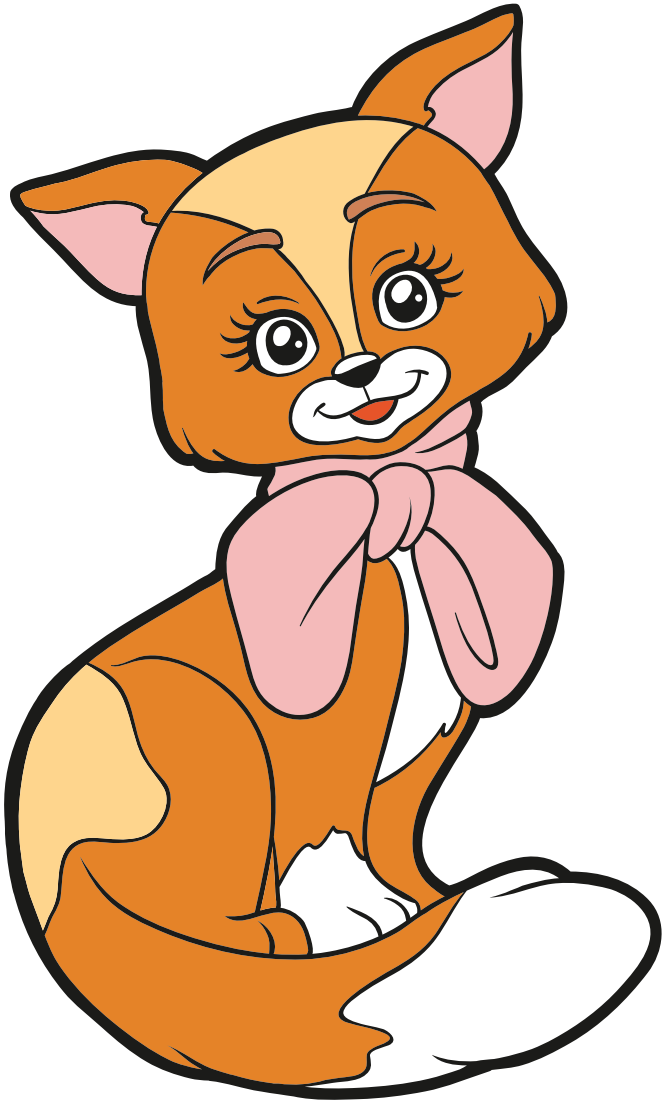

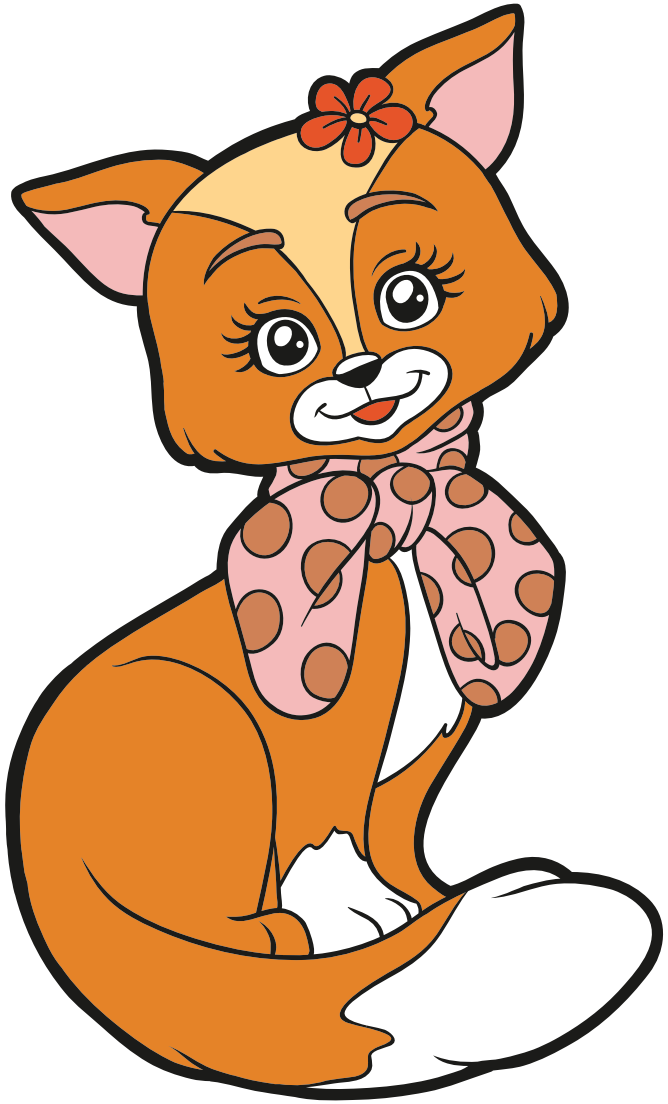

İki resim arasındaki **3** farkı bulunuz!

BEKAM
BECERİ KAZANIM MERKEZİ
www.becerikazanimmerkezi.com

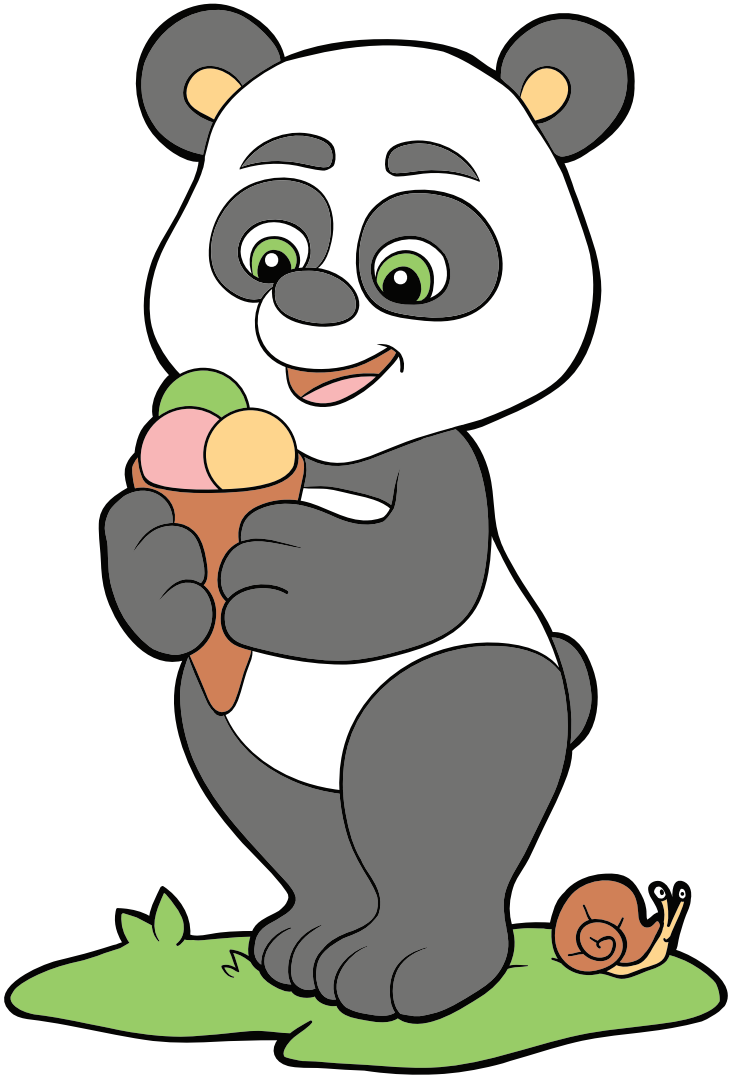

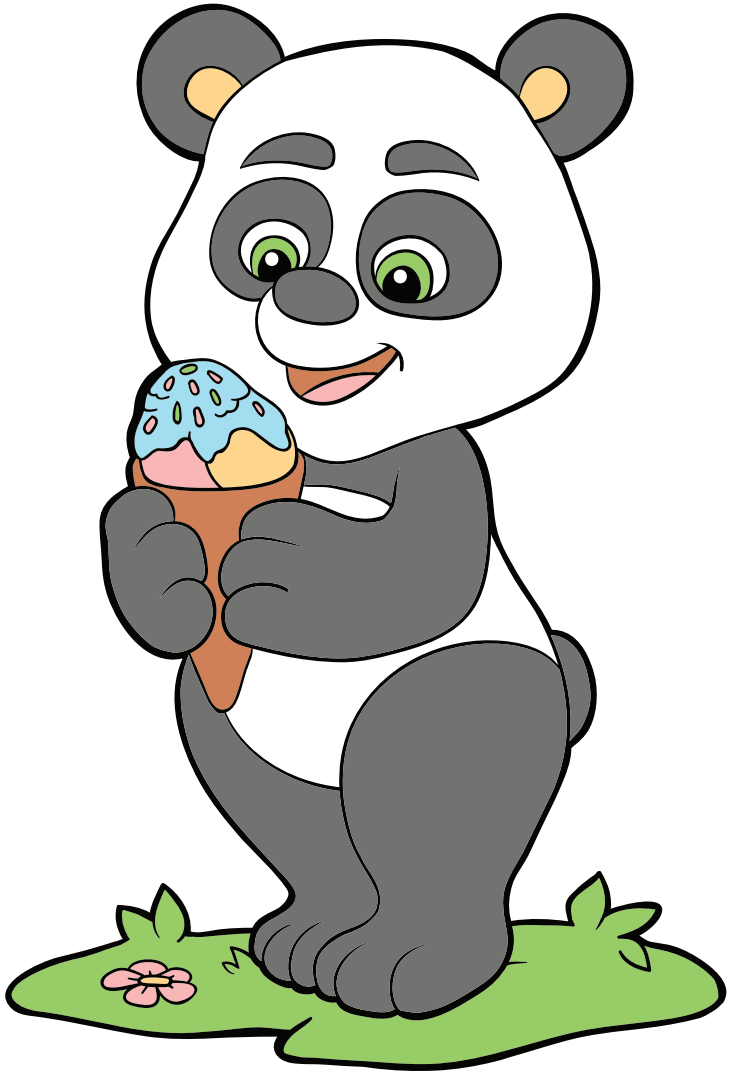

İki resim arasındaki **3** farkı bulunuz!

BEKAM
BECERİ KAZANIM MERKEZİ
www.becerikazanimmerkezi.com

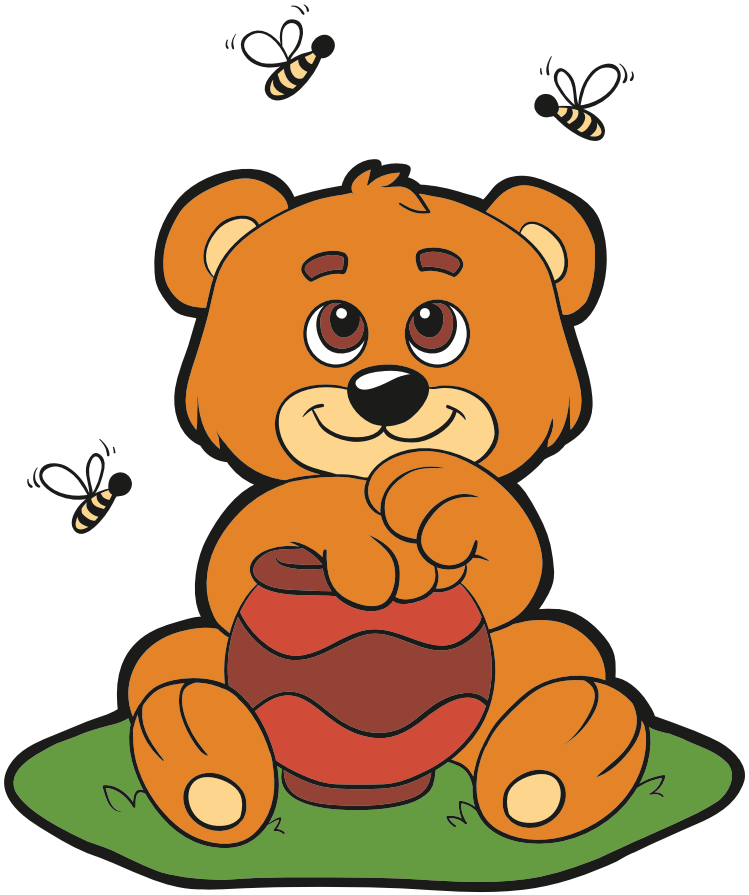

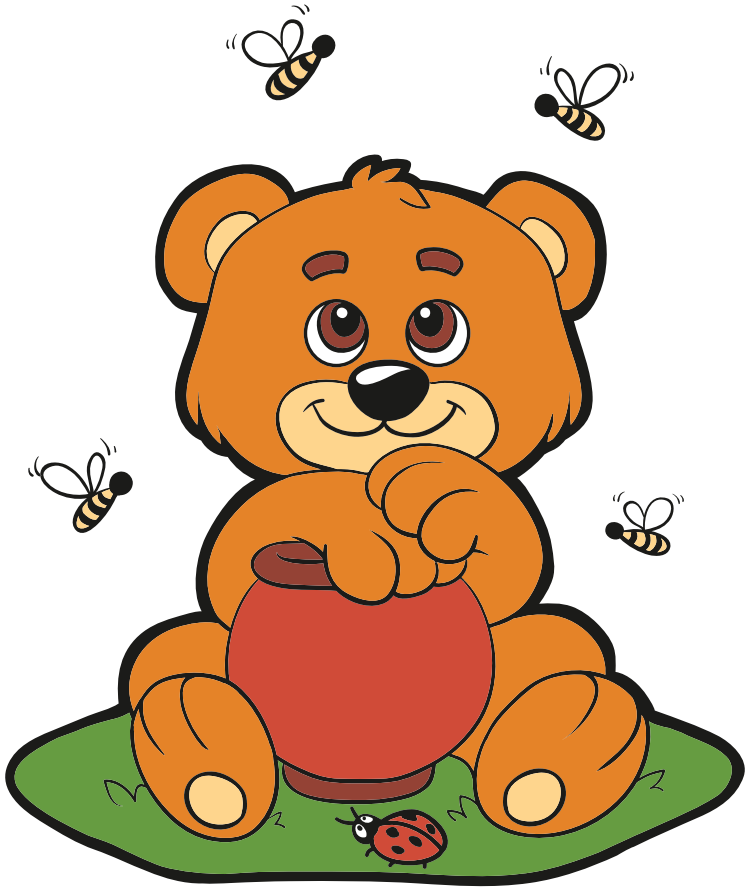

İki resim arasındaki **3** farkı bulunuz!

BEKAM
BECERİ KAZANIM MERKEZİ
www.becerikazanimmerkezi.com

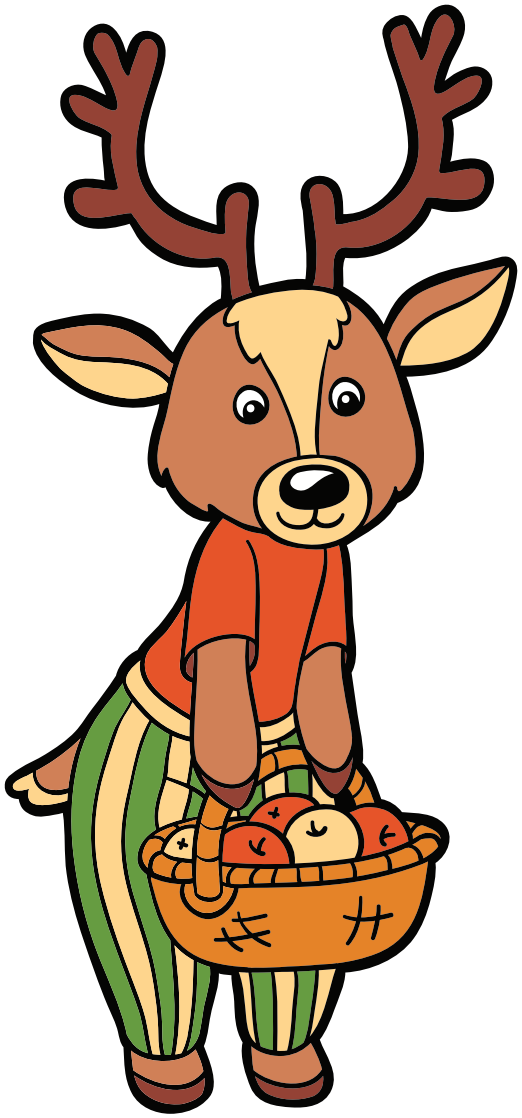

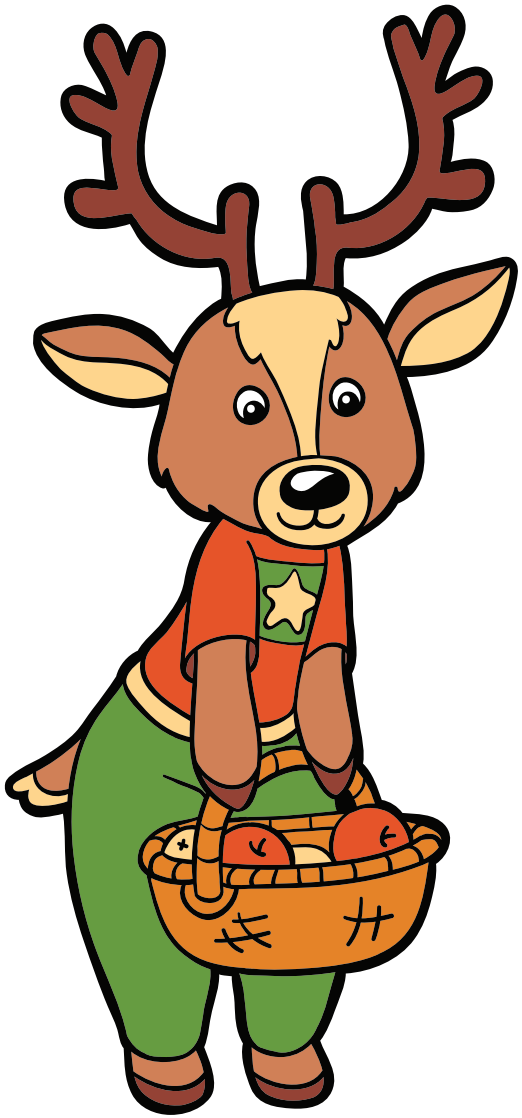

İki resim arasındaki **3** farkı bulunuz!

BEKAM
BECERİ KAZANIM MERKEZİ
www.becerikazanimmerkezi.com

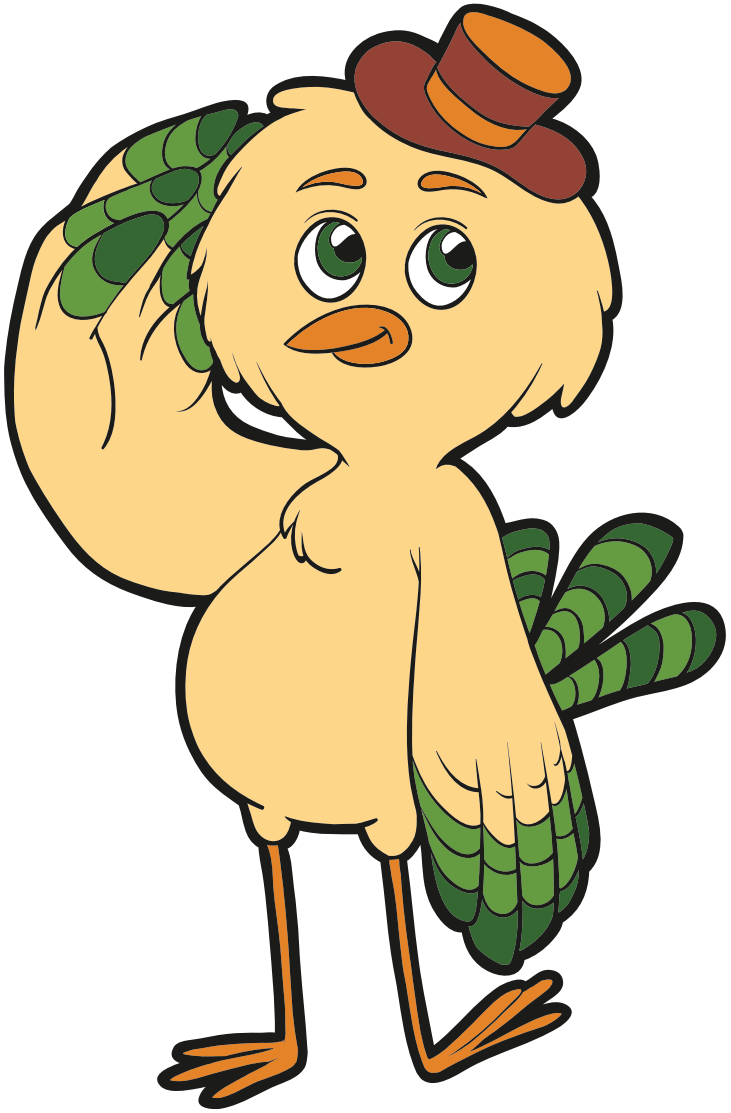

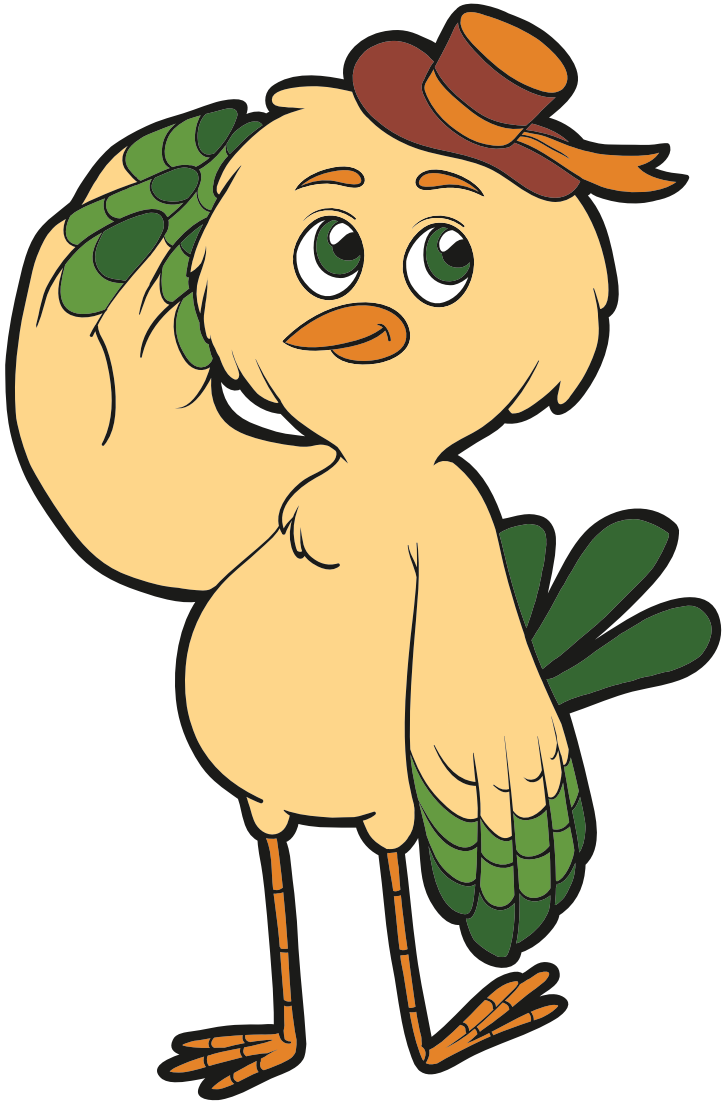

İki resim arasındaki **3** farkı bulunuz!

BEKAM
BECERİ KAZANIM MERKEZİ
www.becerikazanimmerkezi.com

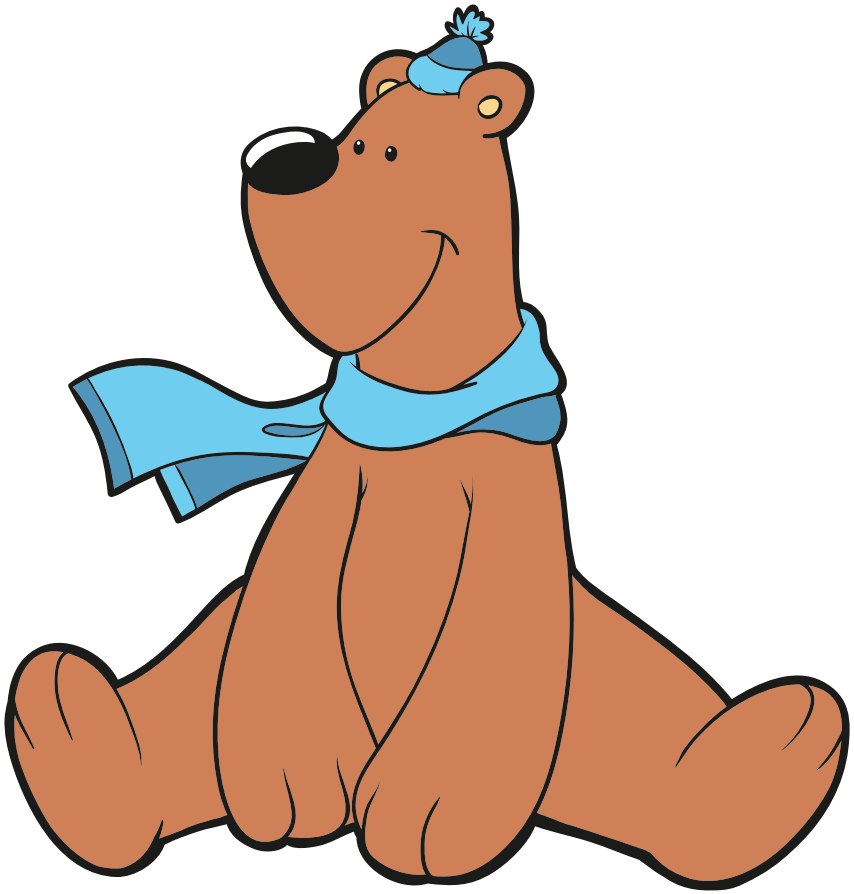

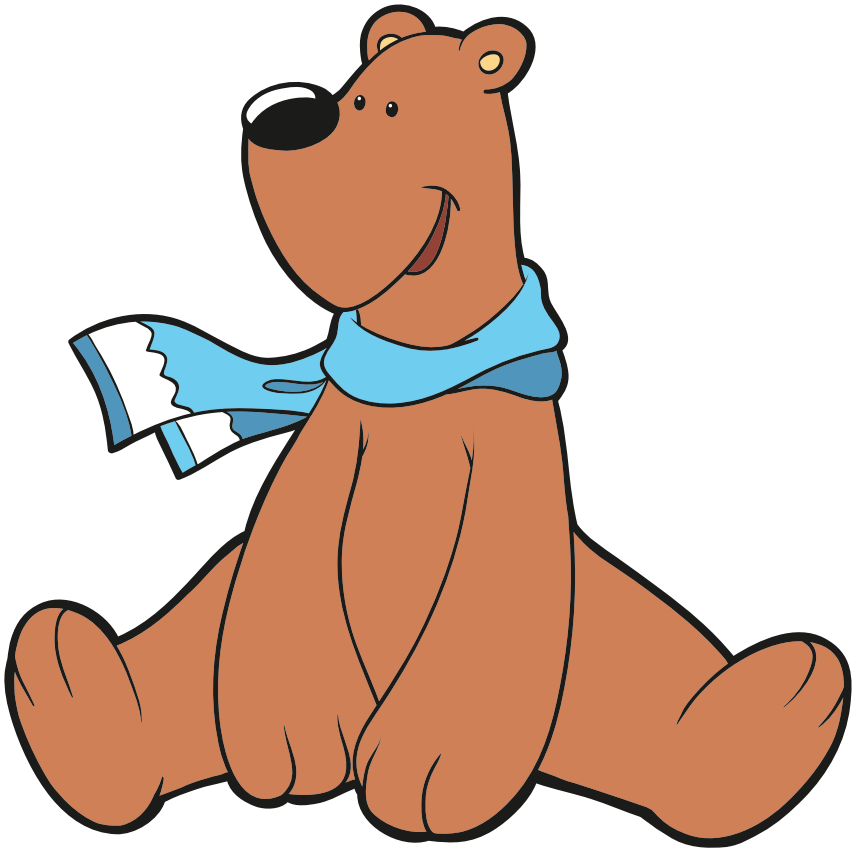

İki resim arasındaki **3** farkı bulunuz!

BEKAM
BECERİ KAZANIM MERKEZİ
www.becerikazanimmerkezi.com

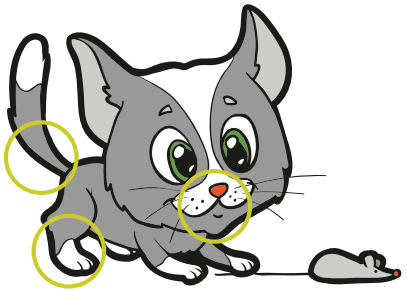

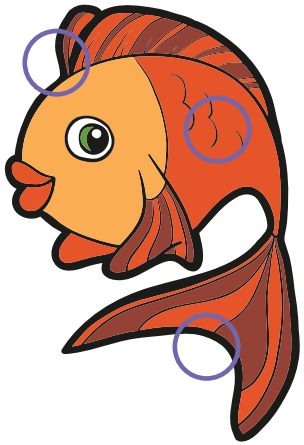

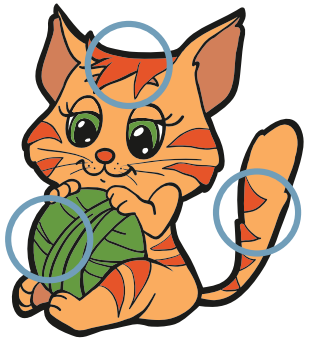

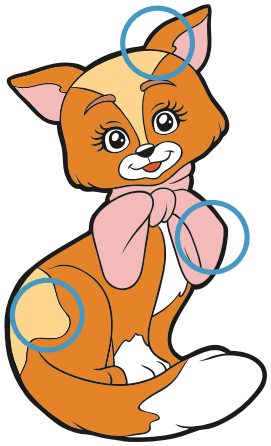

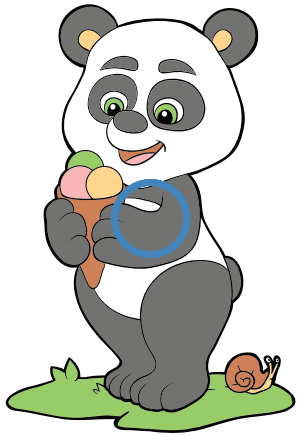

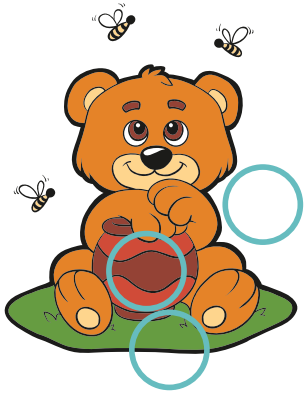

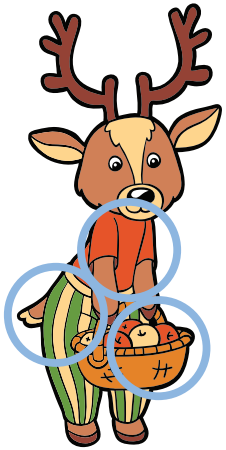

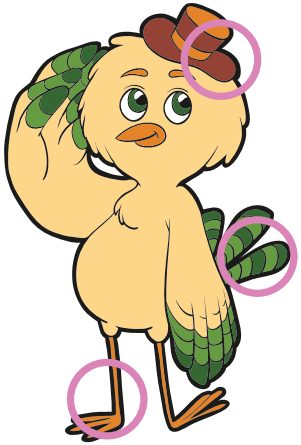

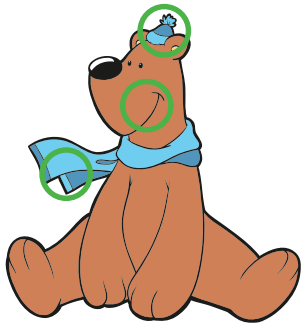

BEKAM
BECERİ KAZANIM MERKEZİ
www.becerikazanimmerkezi.com